1.

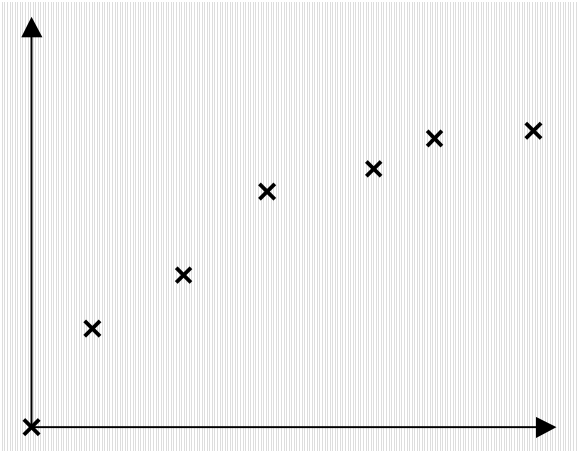

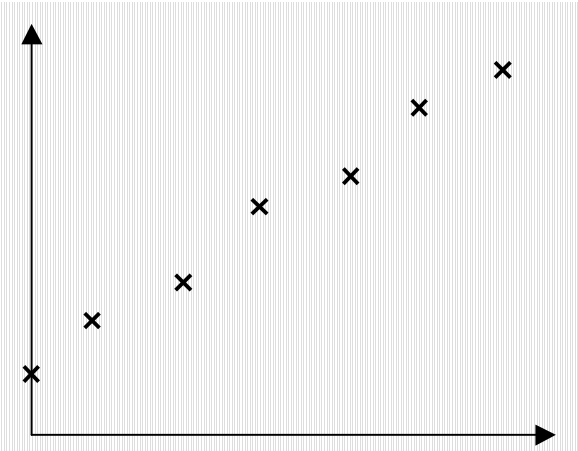

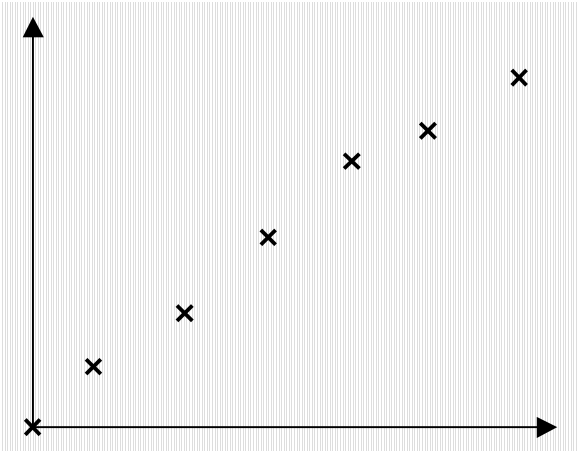

Die Messwerte in den drei Diagrammen sollen durch jeweils sinnvolle Linienformen mit einander verbunden werden. Skizziere mit dem Bleistift jeweils passende Linien.

2.

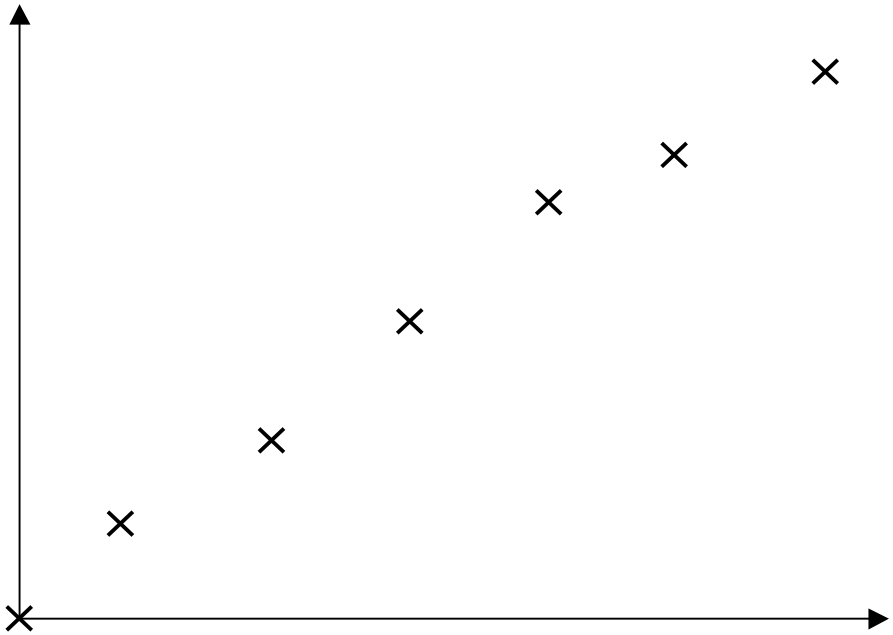

Zu den nebenstehenden Messwerte soll die „gerechteste“ Gerade gefunden werden.

Was für Forderungen müsst man an eine „gerechte“ Gerade stellen?

DIE AUSGLEICHSGERADE 2

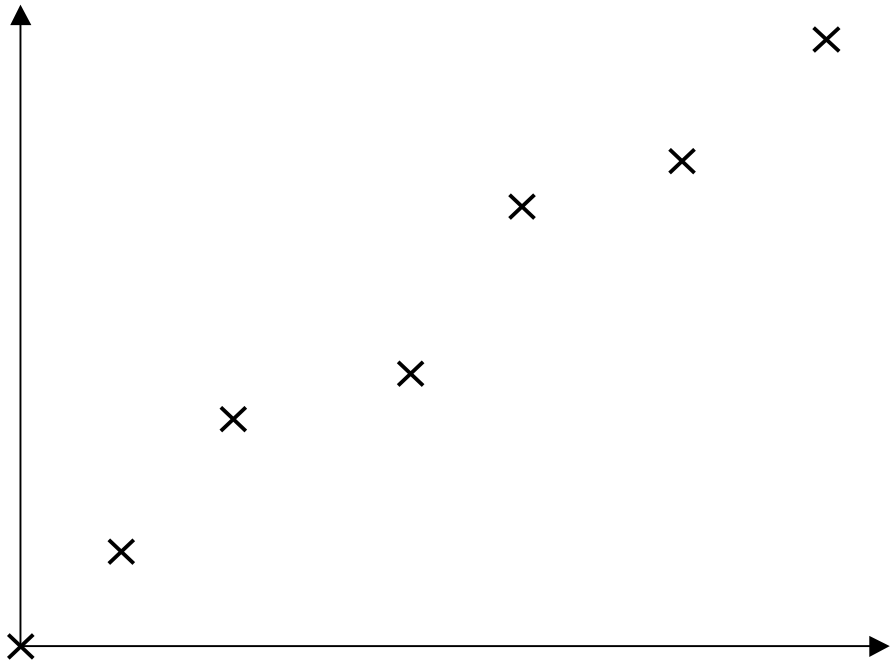

Zeichne die Ausgleichsgerade incl. der Abstände oberhalb und unterhalb ein !